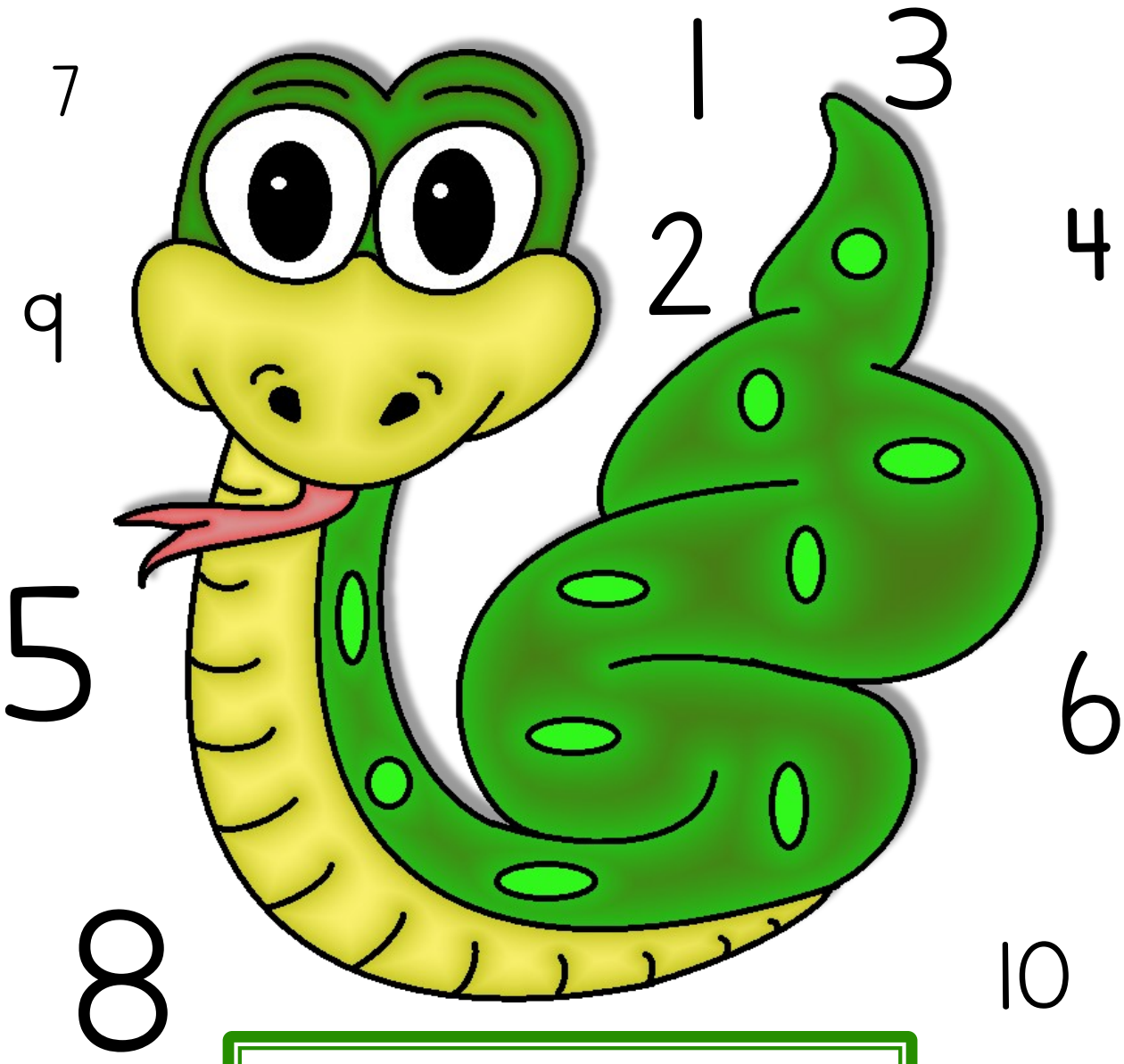

Tallene er faldet ud af tallinjen. Skriv tallene rigtigt igen.

TALSLANGE FRA 0 - 10

0

Tilhører: Klasse:

Opgavemappen.nu ©
Lyd, tekst & illustration

Sidst rettet: 03-08-2024

Tælle til ti

Talrækkefølgen 0 - 10

Skriv talrækkerne færdige.

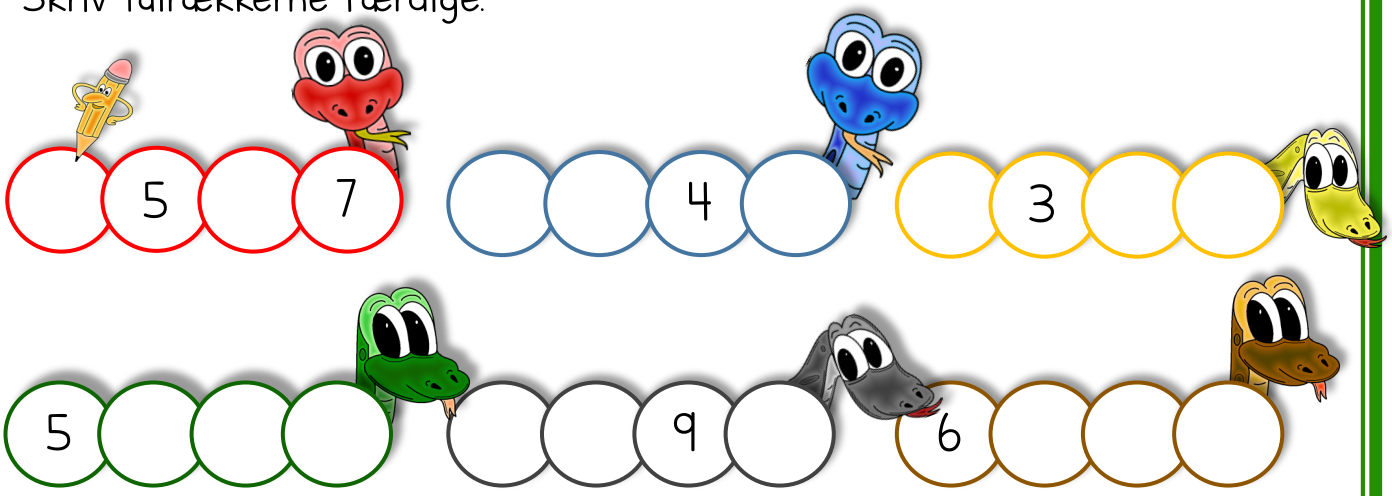

Skriv tallet, som terningen viser.

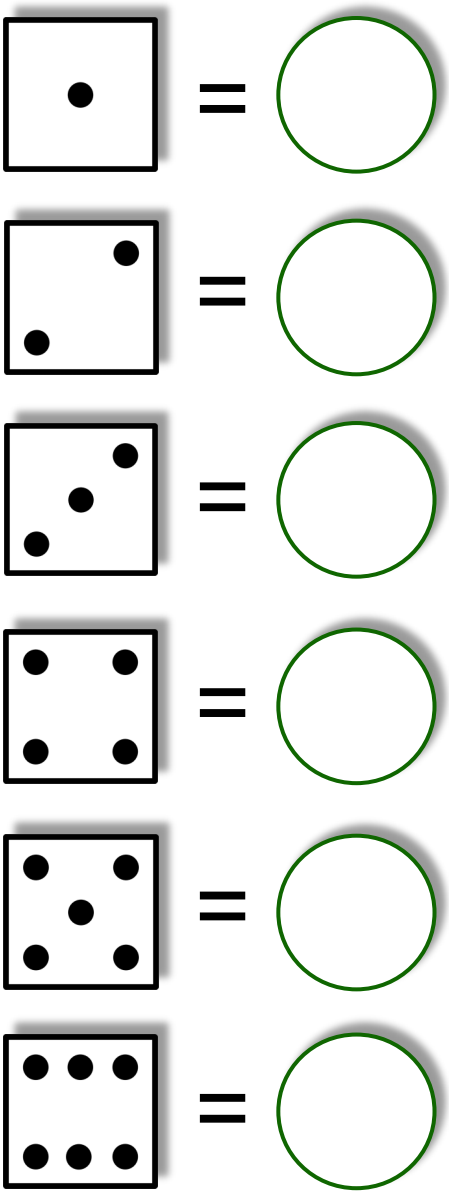

Tegn det rigtige antal øjne på terningerne.

4 = ☐

6 = ☐

1 = ☐

5 = ☐

3 = ☐

2 = ☐

Opgavemappen.nu ©
Lyd, tekst & illustration

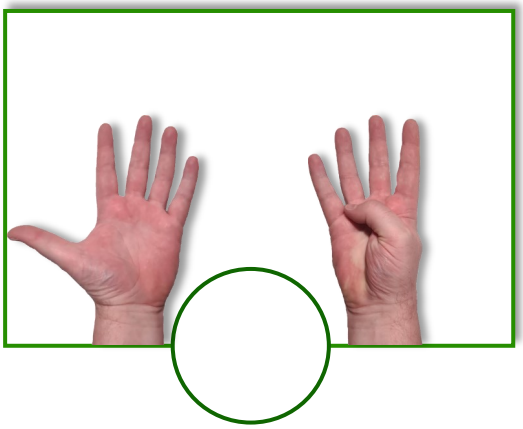

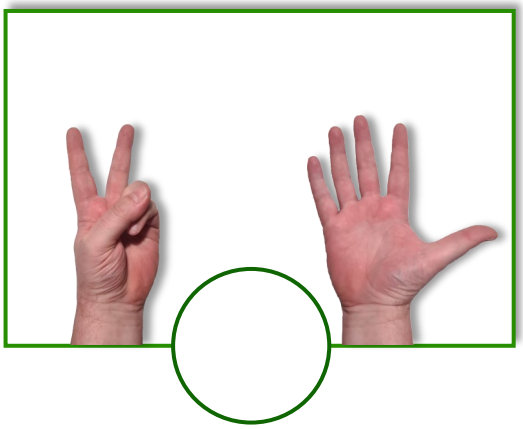

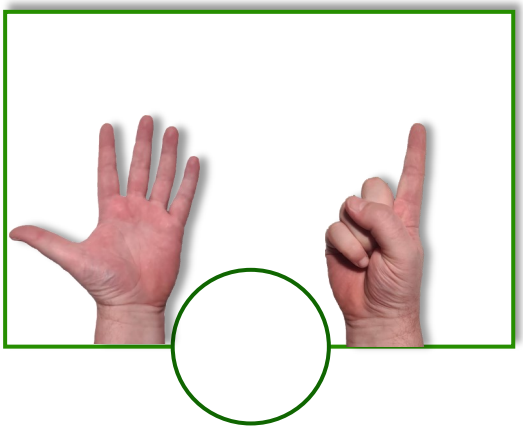

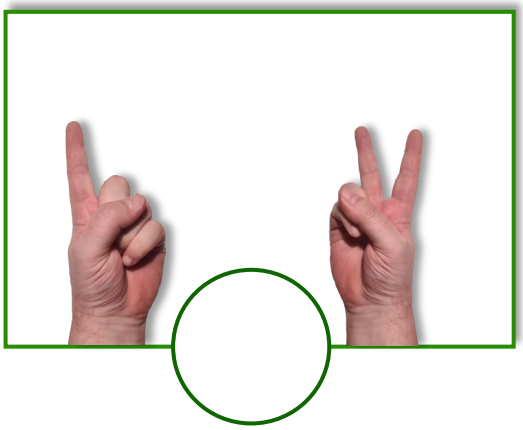

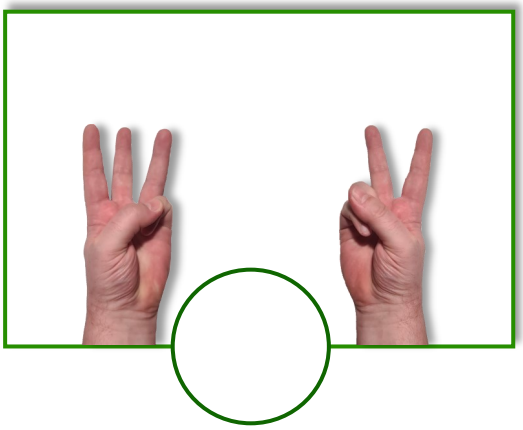

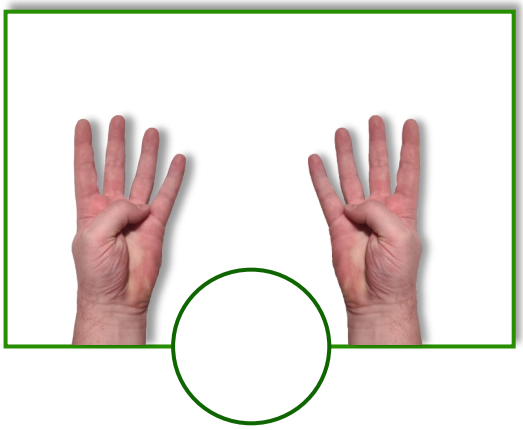

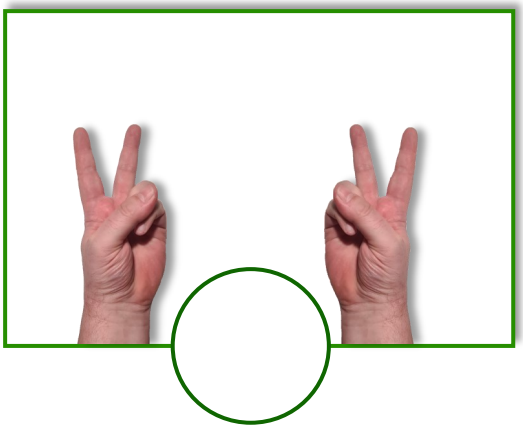

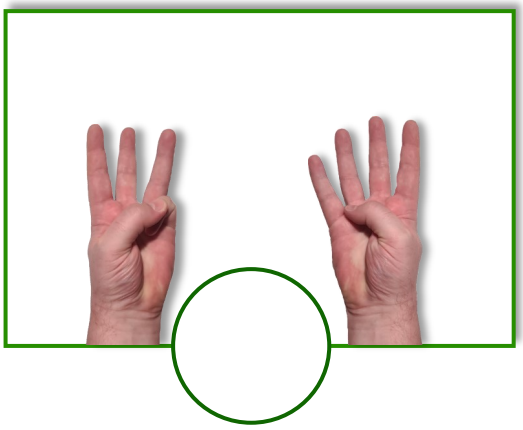

Tæl fingrene og skriv det rigtige antal i cirklen.

Talrækkefølgen 0 - 10

0 1 2 3 4 5 6 7 8 9 10

Opgavemappen.nu ©
Lyd, tekst & illustration

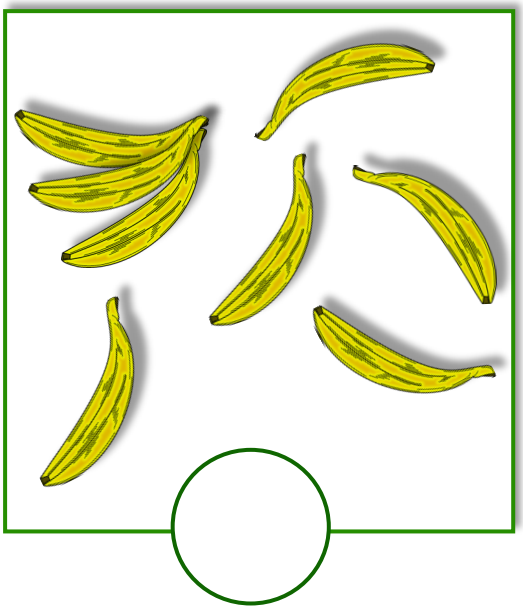

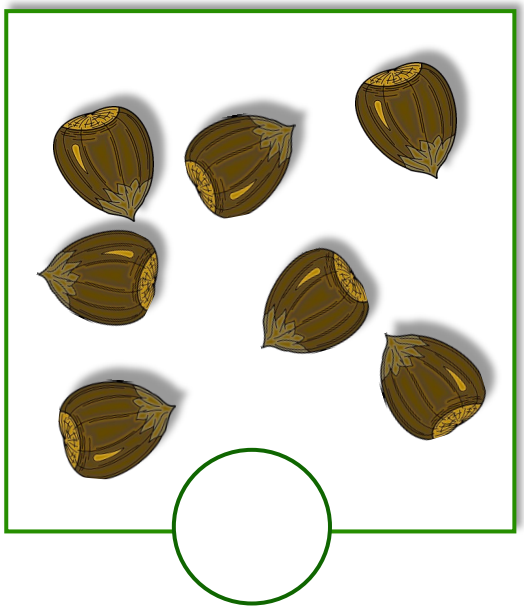

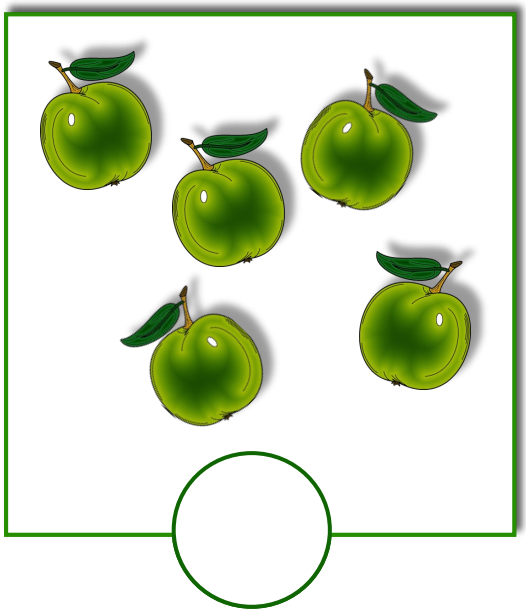

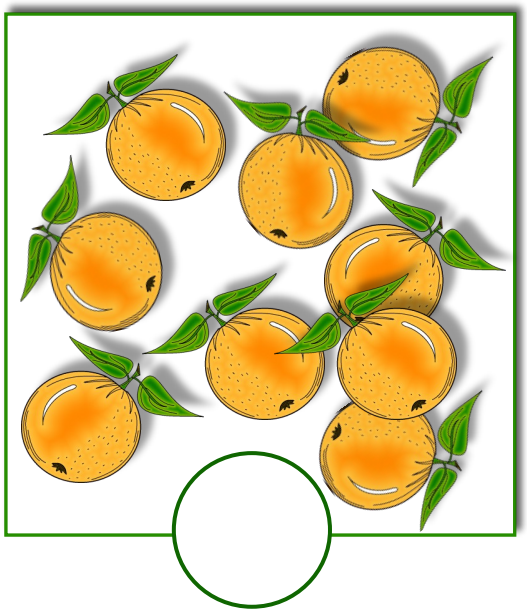

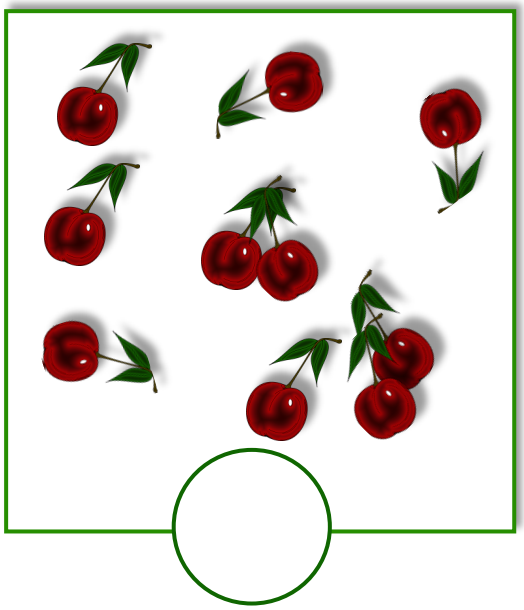

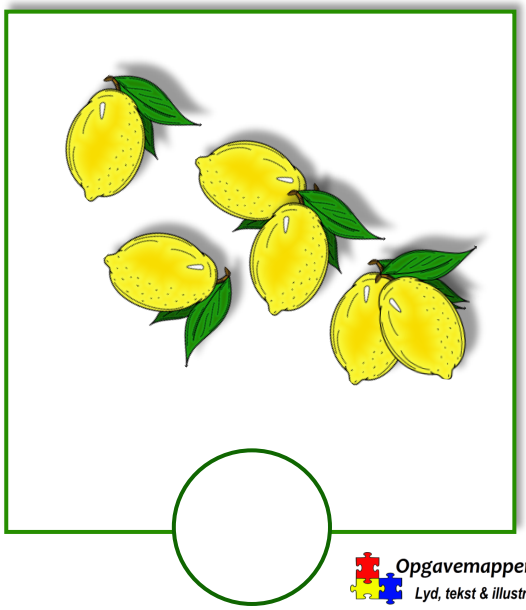

Skriv det rigtige antal frugter i cirklen.

Talrækkefølgen 0 - 10

Opgavemappen.nu ©
Lyd, tekst & illustration

Farv det rigtige antal frugter.

Talrækkefølgen 0 - 10

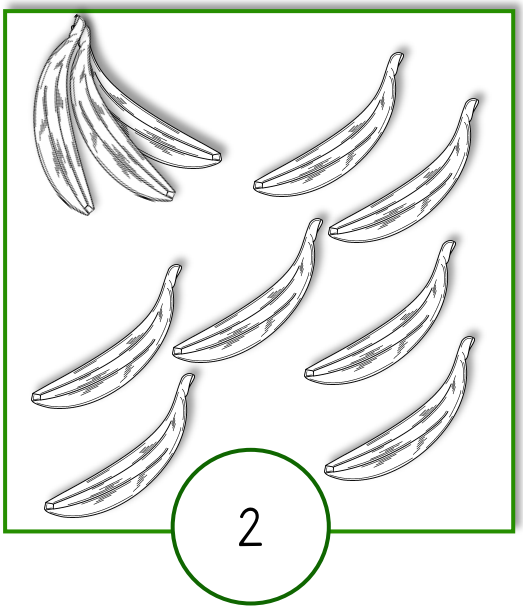

2

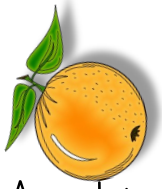

Appelsin

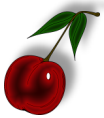

Kirsebær

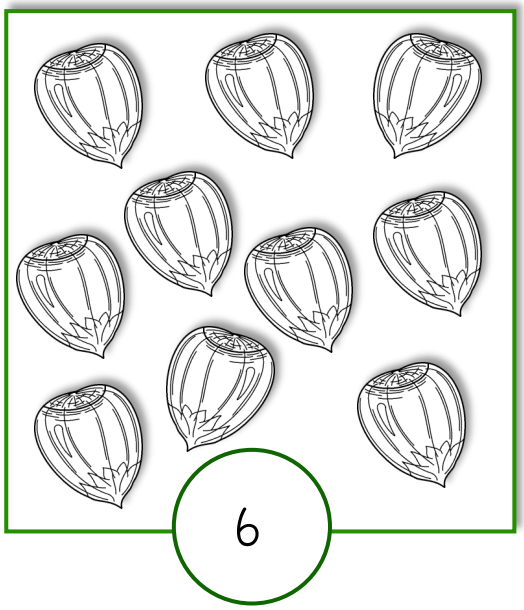

6

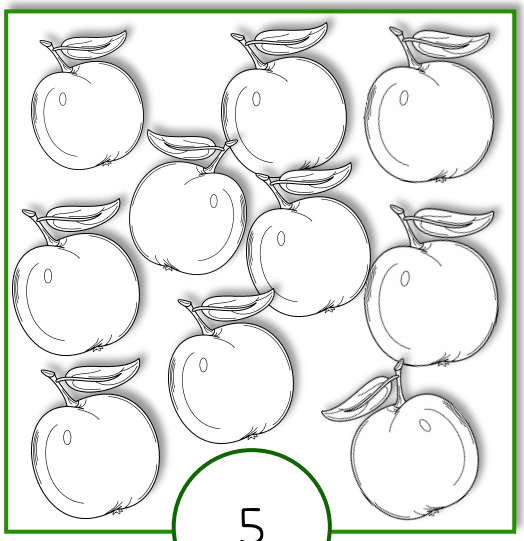

5

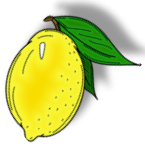

Citron

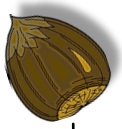

Hasselnød

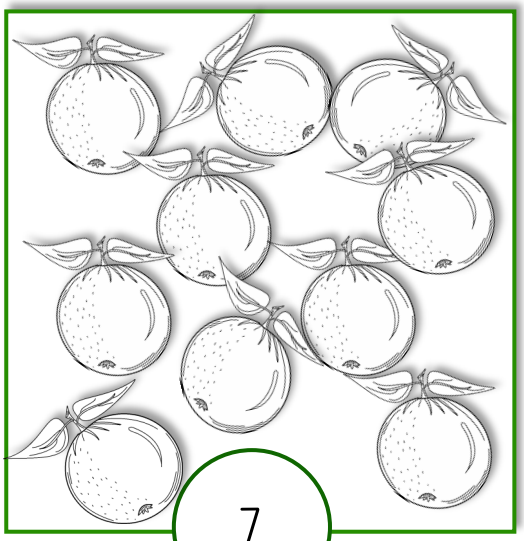

7

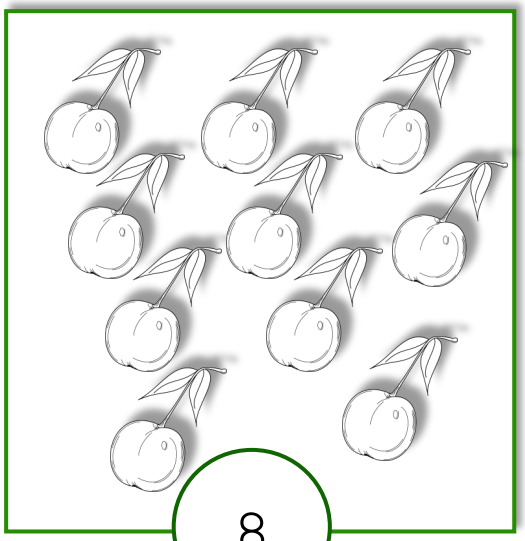

8

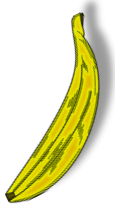

Banan

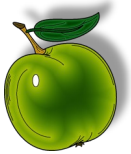

Æble

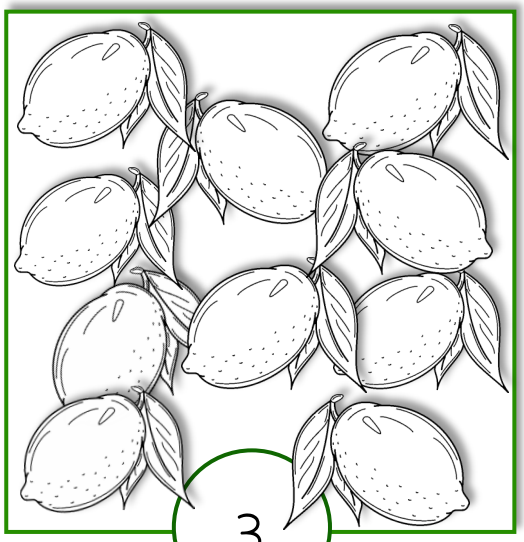

3

Opgavemappen.nu ©
Lyd, tekst & illustration

Farv det rigtige antal frugter.

Talrækkefølgen 0 - 10

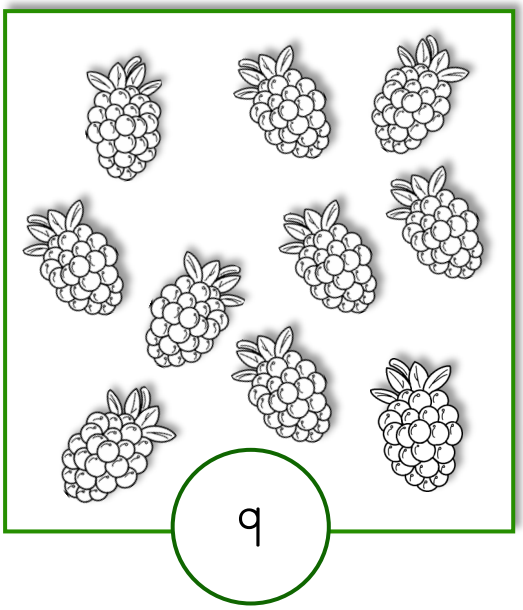

9

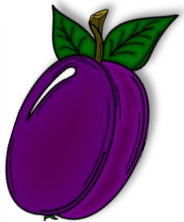

Blomme

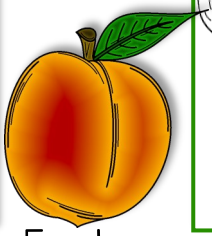

Fersken

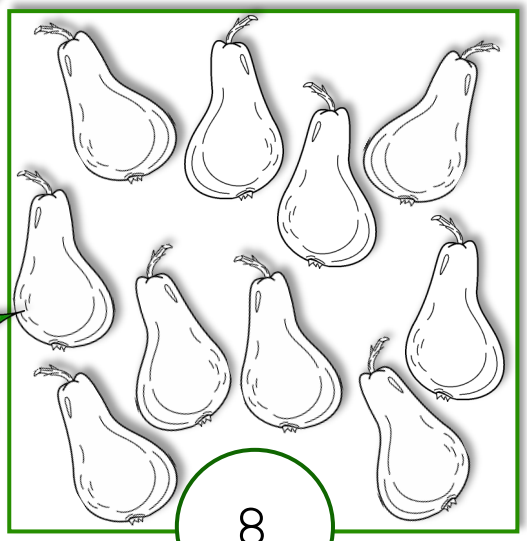

8

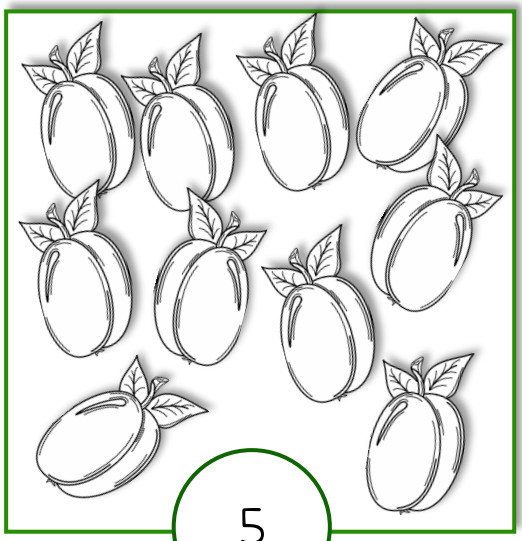

5

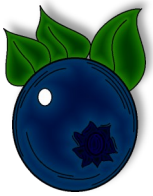

Blåbær

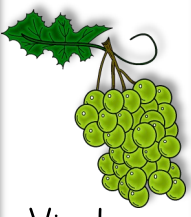

Vindruer

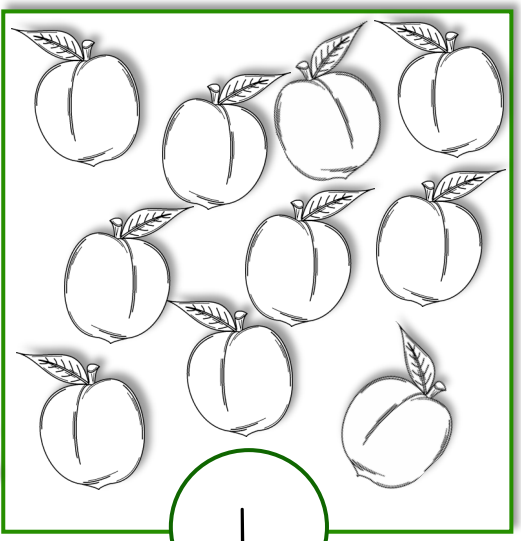

1

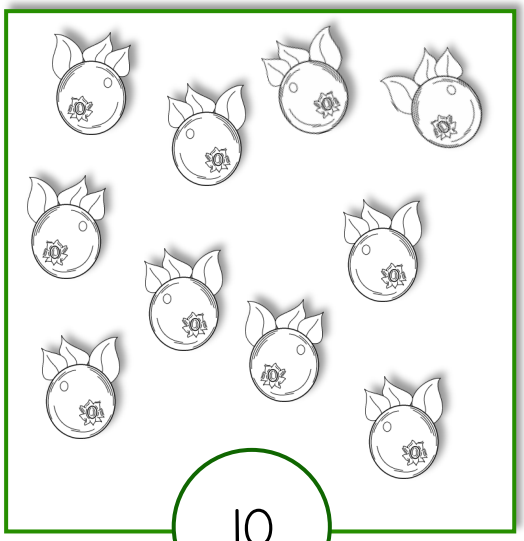

10

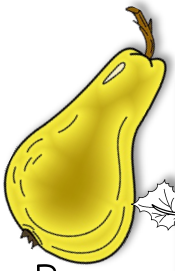

Pære

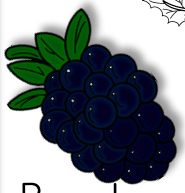

Brombær

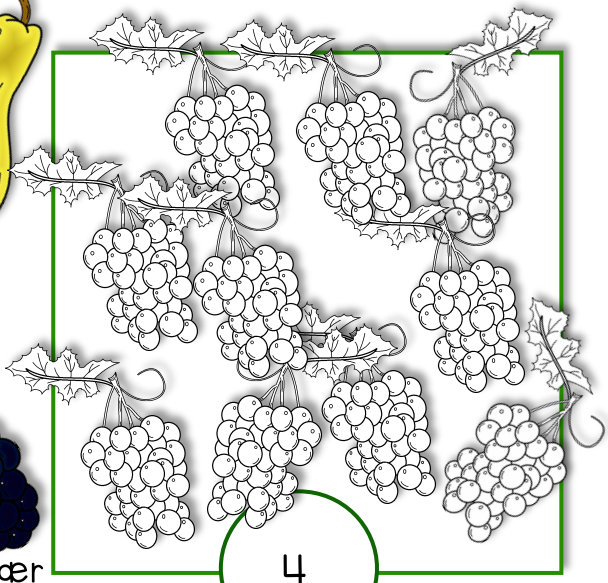

4

Opgavemappen.nu ©
Lyd, tekst & illustration

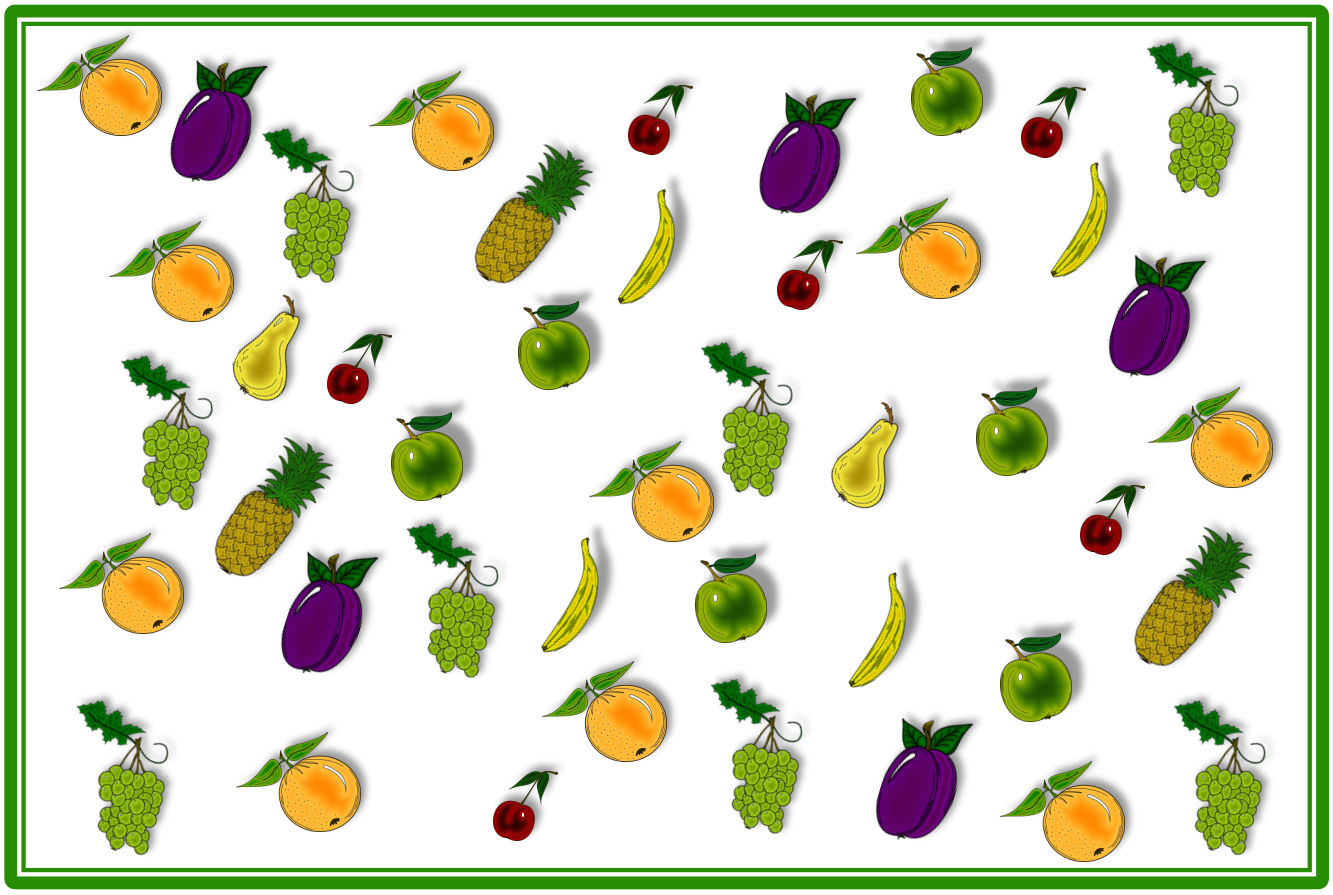

Tæl frugterne og skriv antallet i cirklen.

Talrækkefølgen 0 - 10

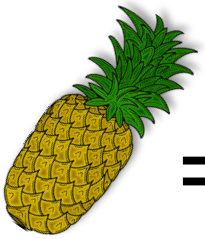 = ◯

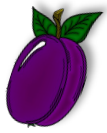 = ◯

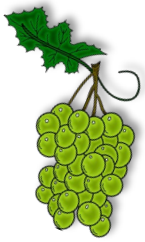 = ◯

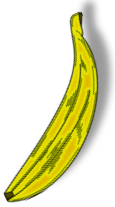 = ◯

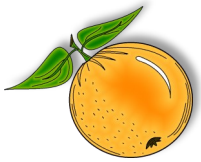 = ◯

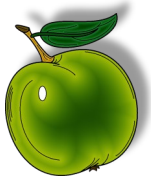 = ◯

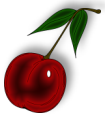 = ◯

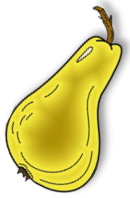 = ◯

Opgavemappen.nu ©
Lyd, tekst & illustration

Find, farv og tæl frugterne.
Skriv antallet i cirklen.

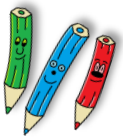

Talrækkefølgen 0 - 10

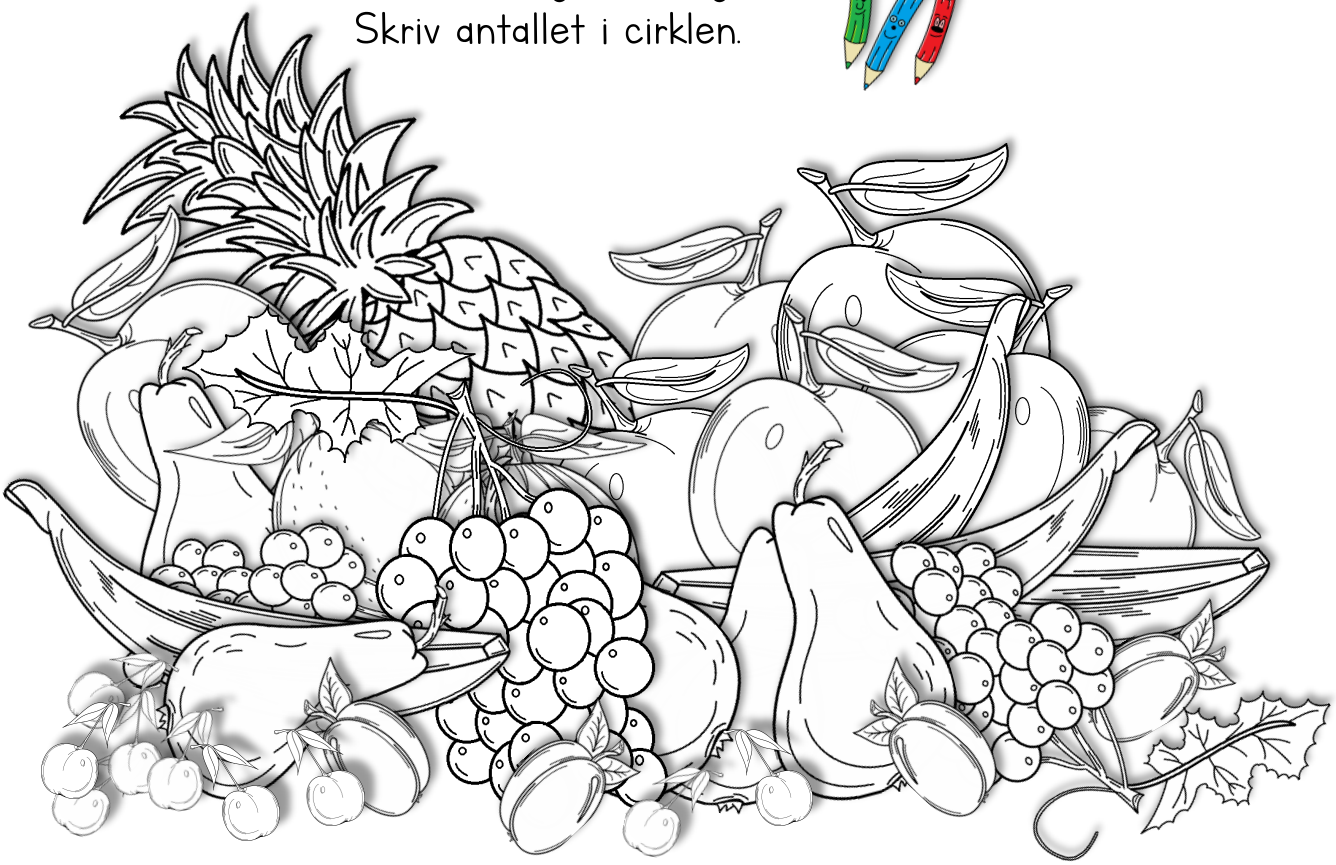

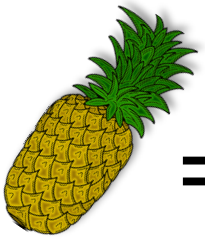

=

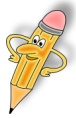

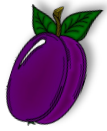

=

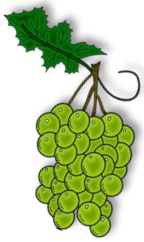

=

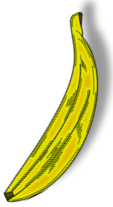

=

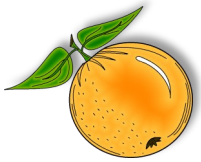

=

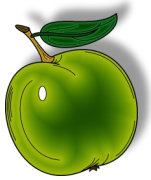

=

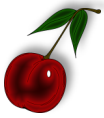

=

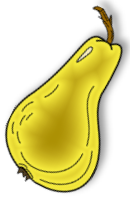

=

Opgavemappen.nu ©
Lyd, tekst & illustration

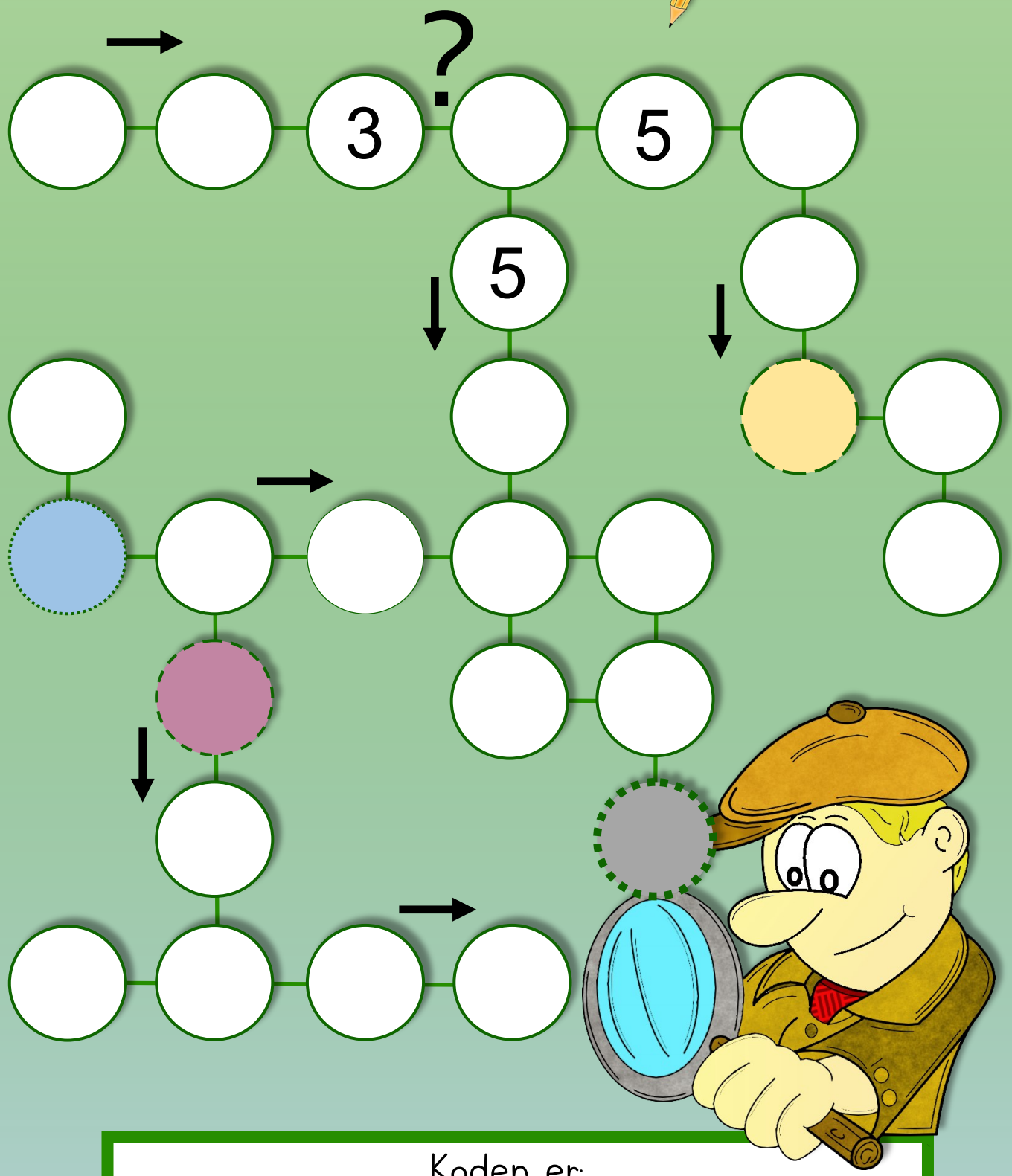

Brug tallinjen til at finde koden nederst på siden. Talrækkefølgen 0 - 10

Koden er:

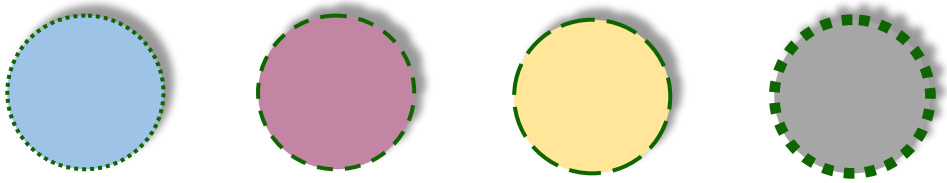

Opgavemappen.nu ©
Lyd, tekst & illustration

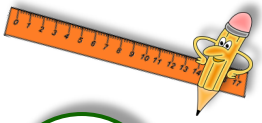

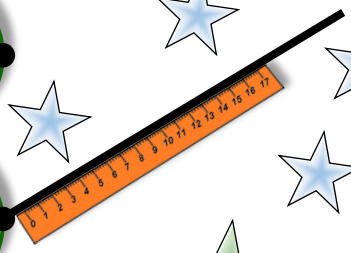

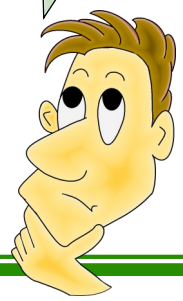

Læs tallene og forbind dem til det rigtige ord med **LIGE** streger. Du må ikke ramme stjernerne!

Talrækkefølgen 0 - 10

Husk!

Syv	1
Tre	2
Ni	3
Fem	4
To	5
Ti	6
Fire	7
En	8
Seks	9
Otte	10

Opgavemappen.nu ©
Lyd, tekst & illustration

Sæt streg hen til det rigtige tal på tallinjen.

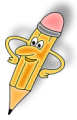

Talrækkefølgen 0 - 10

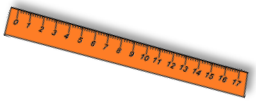

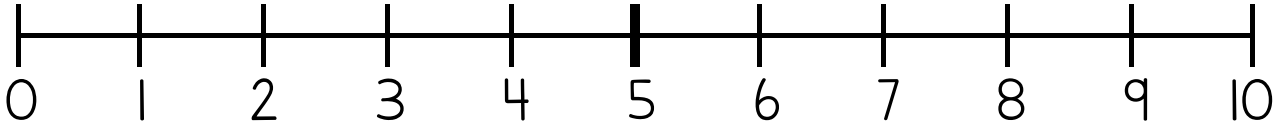

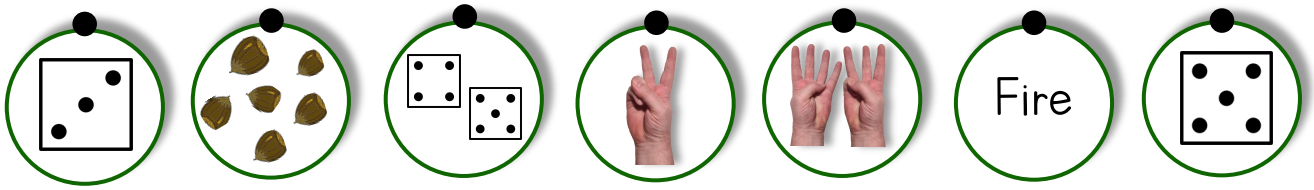

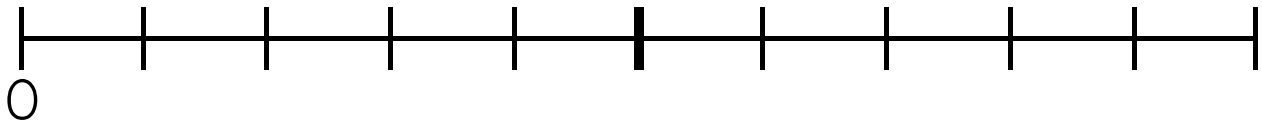

Sæt streg fra tallet hen til det rigtige sted på tallinjen.

3 5 2 6 8

4 7 1 10 9

Opgavemappen.nu ©
Lyd, tekst & illustration

Tæl antallet af firkanter og skriv tallet i cirklen

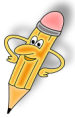

Talrækkefølgen 0 - 10

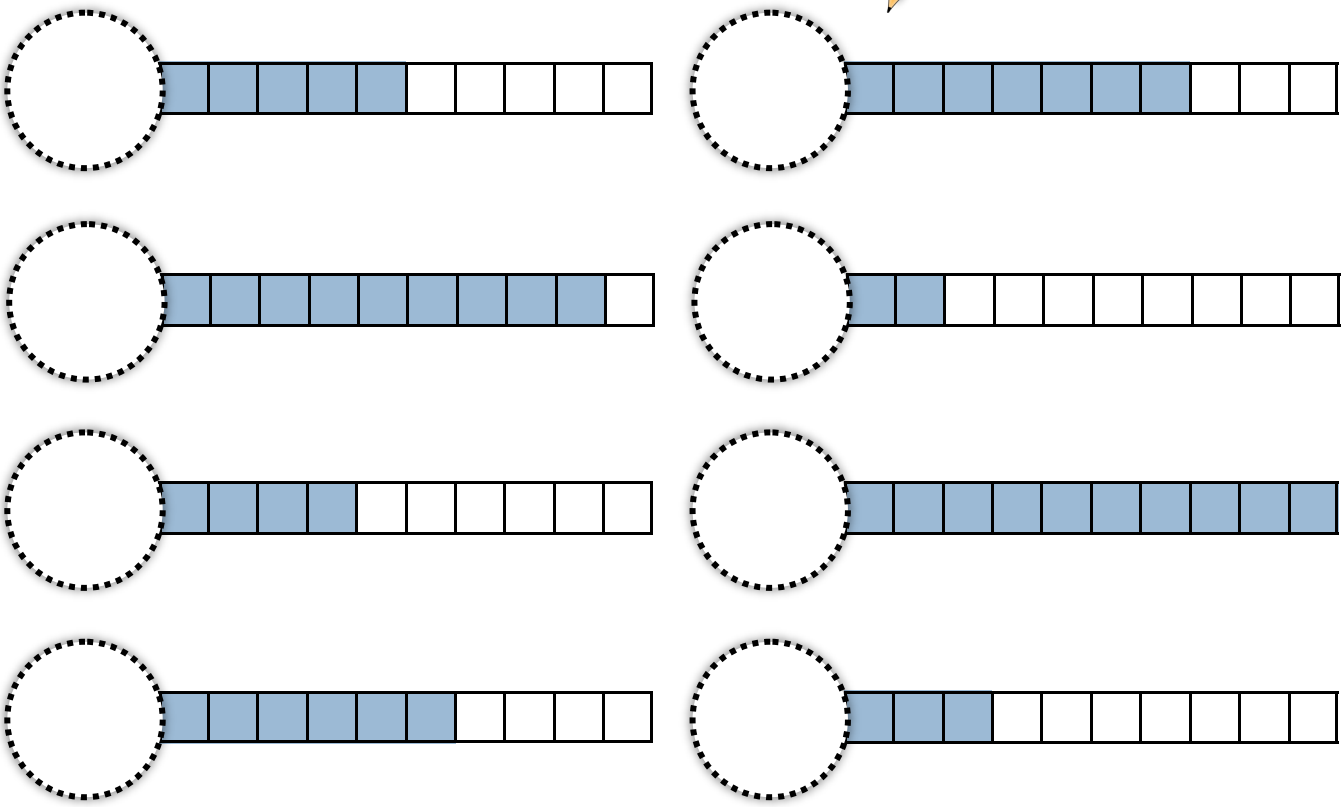

Læs tallet og farv det rigtige antal firkanter..

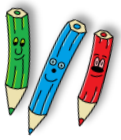

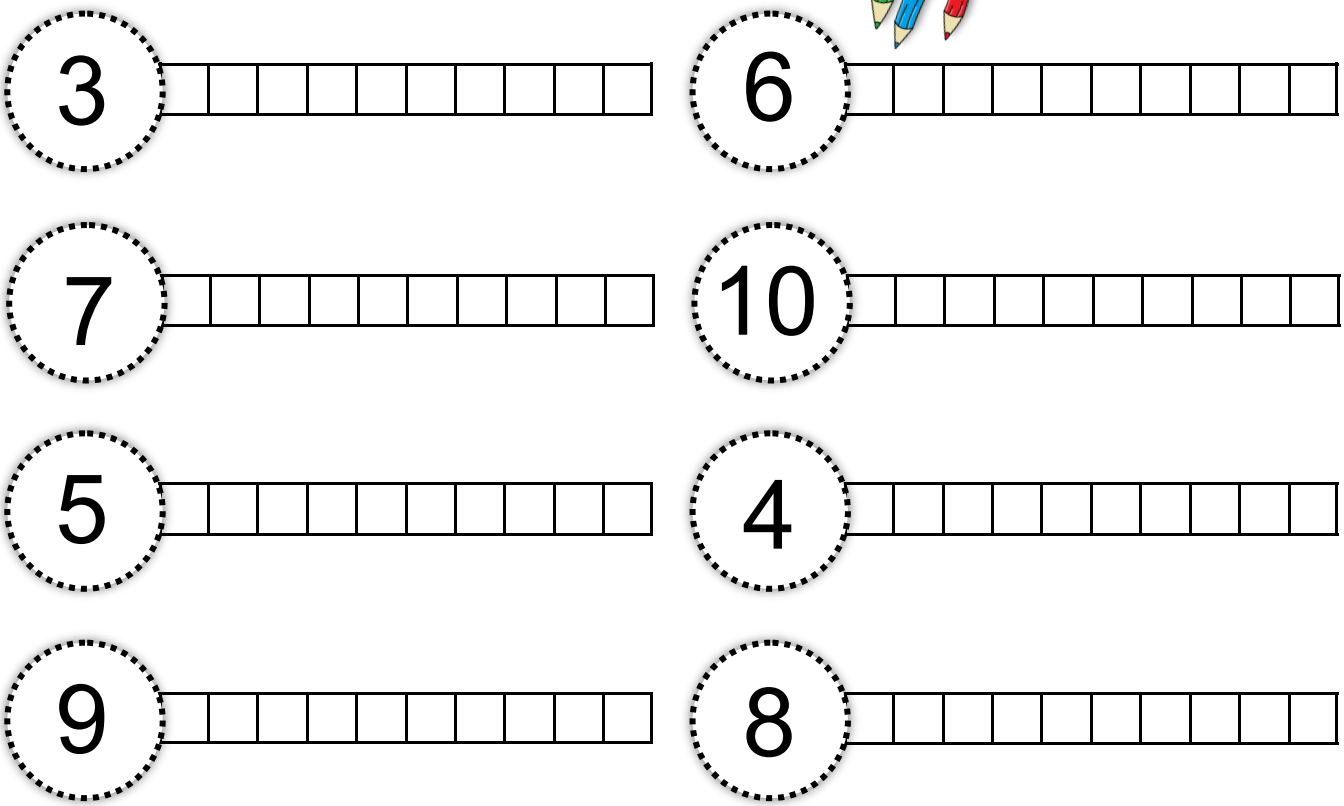

Opgavemappen.nu ©
Lyd, tekst & illustration

Mit første søjle-diagram

Talrækkefølgen 0 - 10

Tæl antallet i søjlen og skriv tallet i cirklen

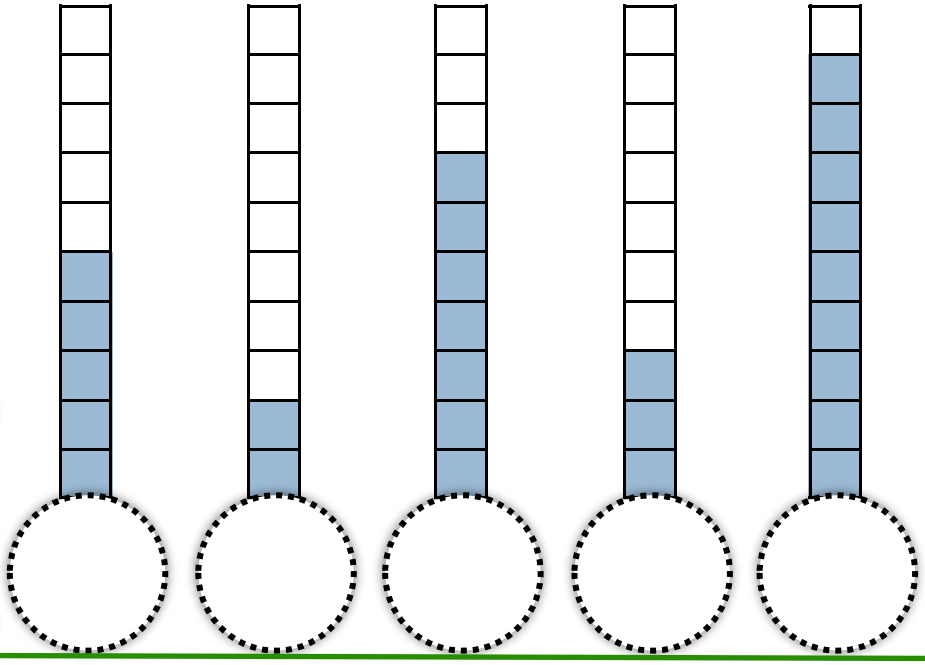

Læs tallet og farv det rigtige antal firkanter..

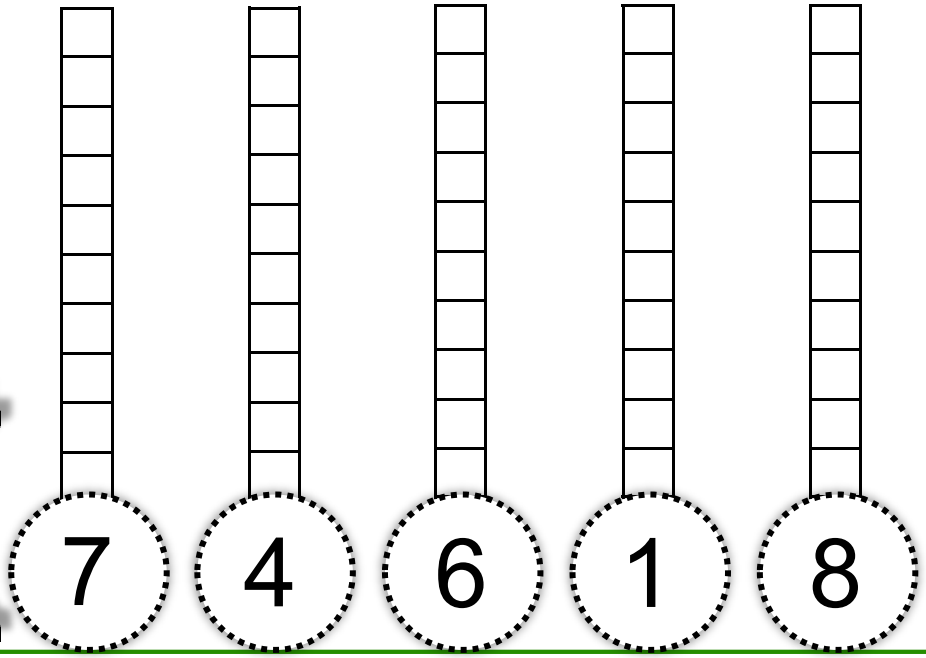

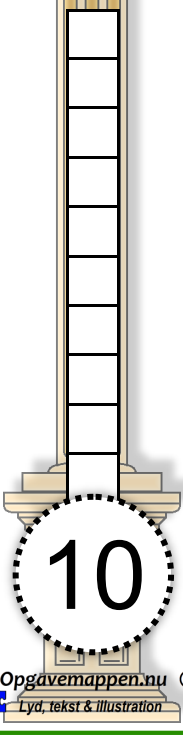

Opgavemappen.nu ©
Lyd, tekst & illustration

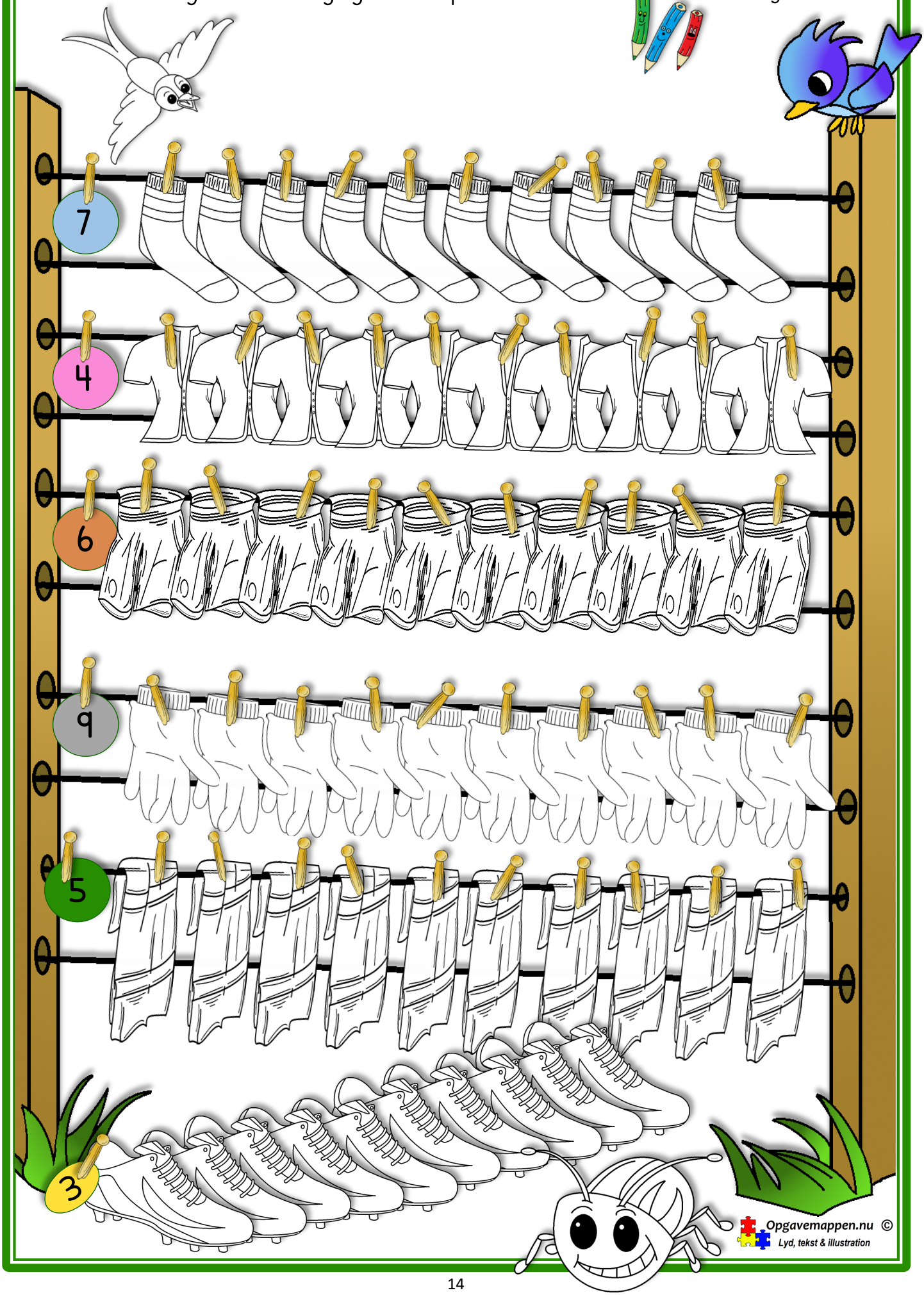

Læs tallene og farv det rigtige antal på tørresnoren.

Talrækkefølgen 0 - 10

Opgavemappen.nu ©
Lyd, tekst & illustration

Talrækkefølgen 0 - 10

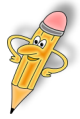

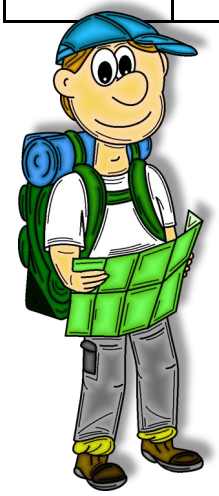

Find vejen fra den ene side af labyrinten til den modsatte side.
Brug talrækken fra 1 til 10 for at finde vejen til mål.

↓Start↓

				Fem		10	
9	Fire	6			To		
		8				6	
6	Syv				7		Otte
		Ti	7			En	
	9			Ni	2		3
8		Tre			Seks	10	

Mål

Opgavemappen.nu ©
Lyd, tekst & illustration

Som perler på en snor

Talrækkefølgen 0 - 10

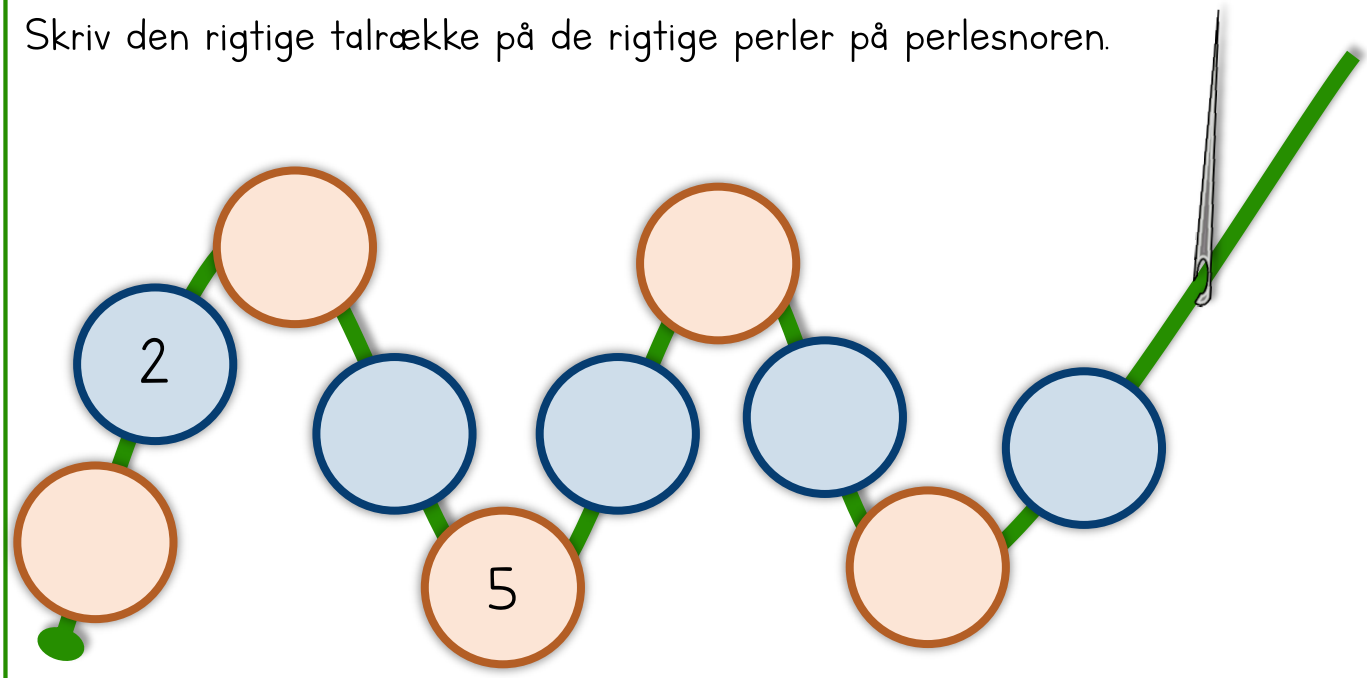

Skriv den rigtige talrække på de rigtige perler på perlesnoren.

Ulige og lige tal

Skriv den ulige talrække på perlesnoren.

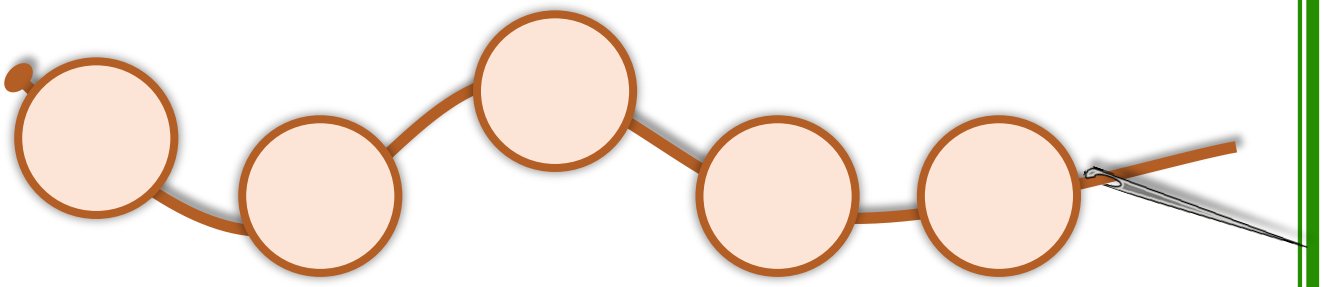

Skriv den lige talrække på perlesnoren.

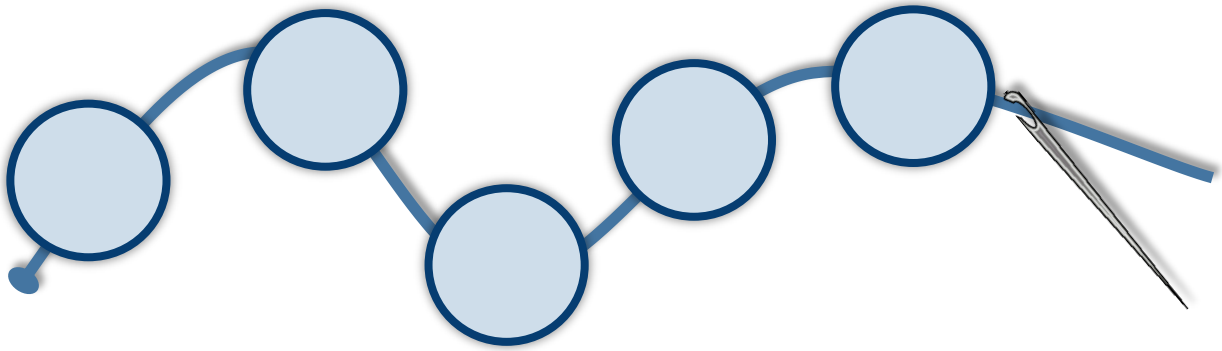

Opgavemappen.nu ©
Lyd, tekst & illustration

Skriv de lige og ulige tal på de rigtige perler på armbåndet.
Du bestemmer selv hvilke tal du bruger, men du har kun en af hver talperle.

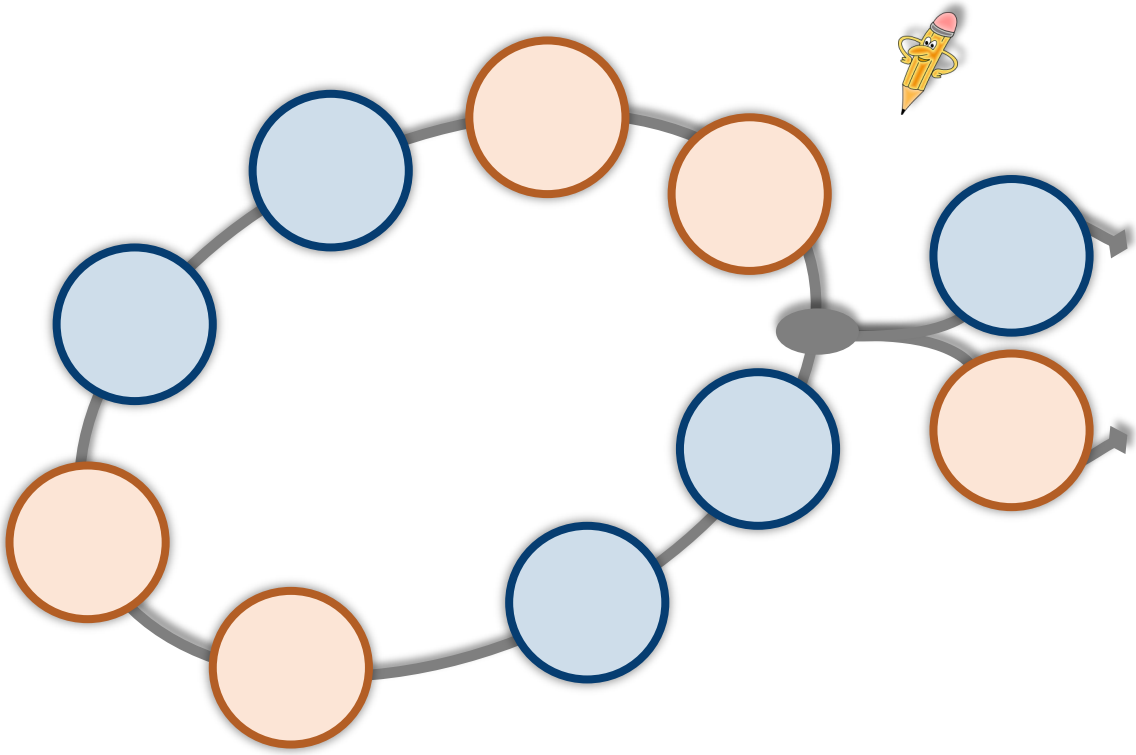

Lav dit eget armbånd, men husk hvilke perler du har. Husk at skrive tal på perlerne.

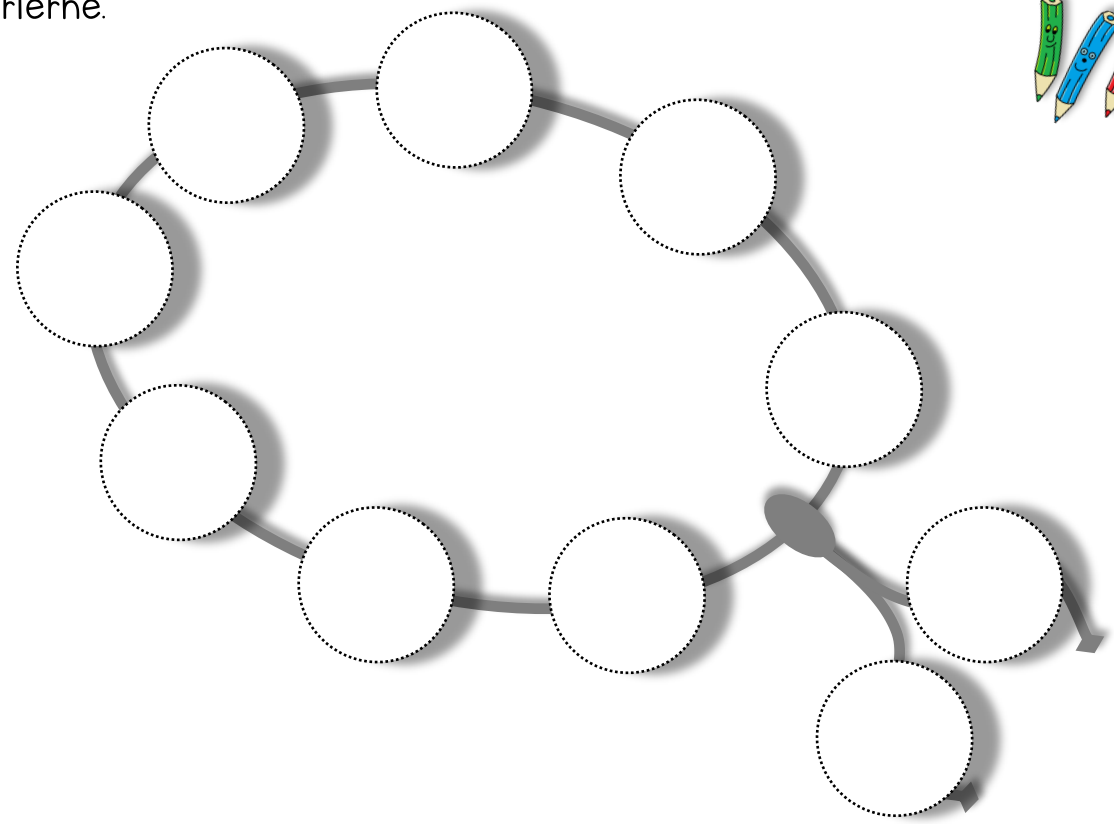

Opgavemappen.nu ©
Lyd, tekst & illustration

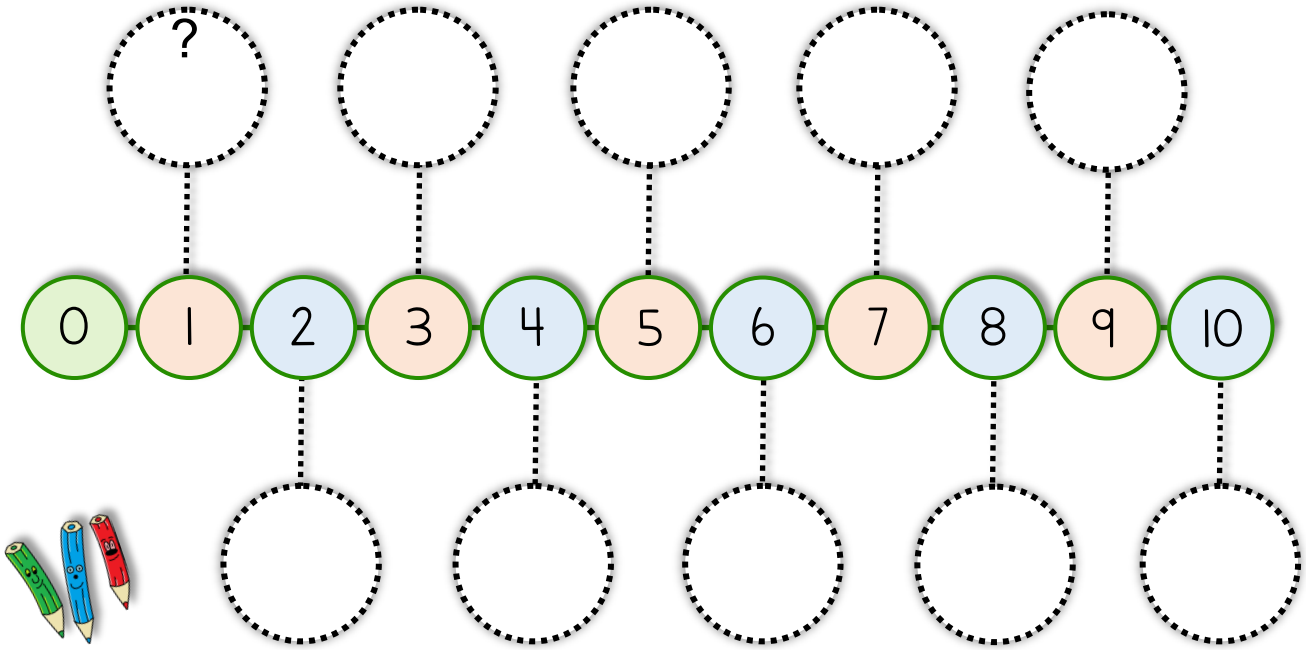

Find tallene og farv dem ens. Tæl dem og skriv antallet ned i de hvide cirkler.

Talrækkefølgen 0 - 10

TREFEMSYVTIEMSYV

OTTESEKSFIREFEMEM

SEKSTIFIREMIEMTO

SYVFEMMITREFIRE

EMOTTETOTIFEMSYVEM

MITRETISYVTOTREFEM

FEMEMSYVTIFEMOTTEMI

Er antallet, som du fandt ulige eller lige?
- farv de hvide cirkler **røde** eller **blå**.

Ulige Lige

Opgavemappen.nu ©
Lyd, tekst & illustration

Skriv tallene 1-10 på de rigtige huse. Talrækkefølgen 0 - 10

Veje i Danmark er opdelt i lige og ulige numre.

Venstre side er ulige 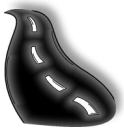 Højre side er lige

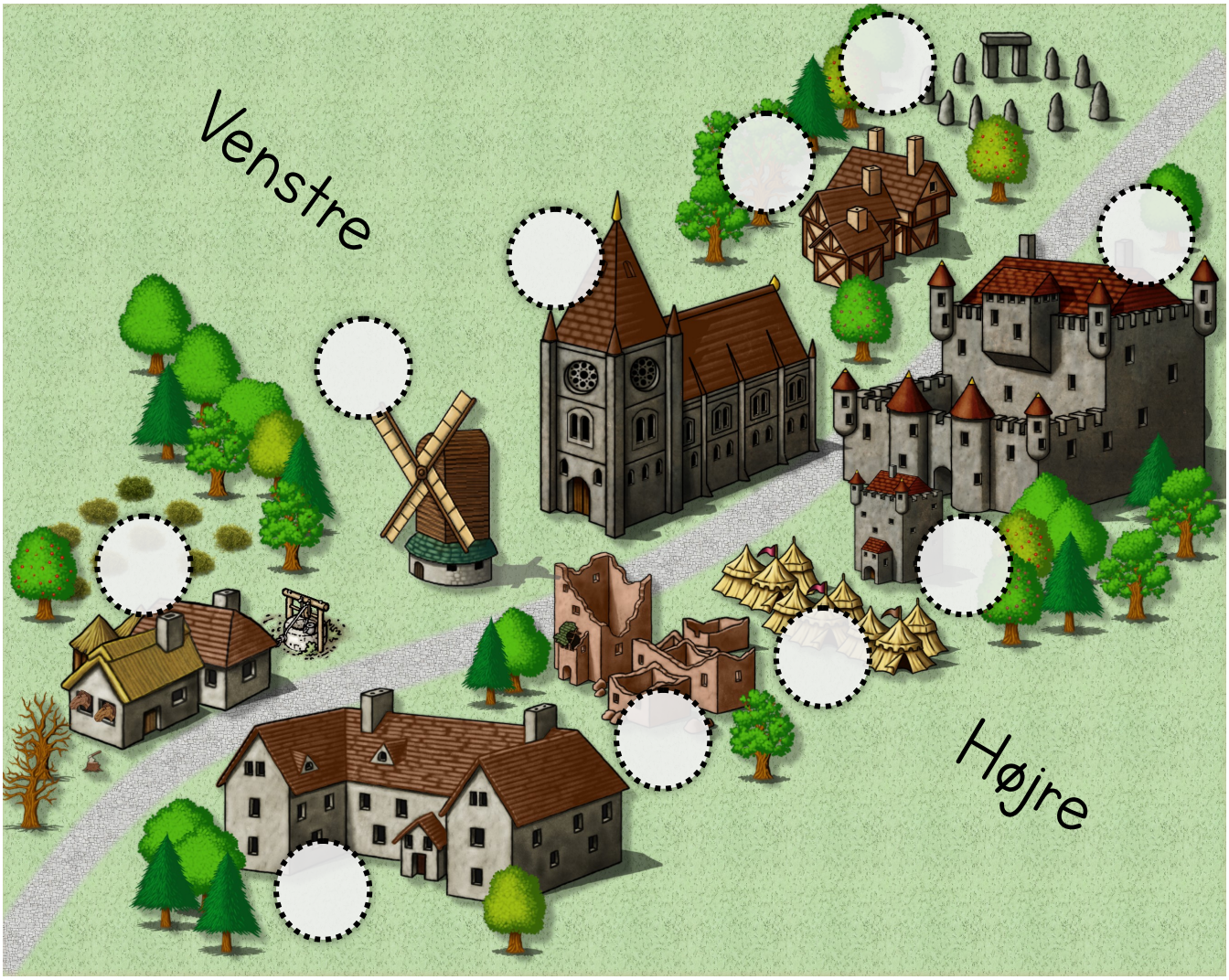

Din lærer fortæller lidt historie:

I 1771 udstedte kongen, på foranledning af Struensee, følgende befaling:

"Hver gård og hus her i staden skal være nummereret, thi det er kongens vilje, at ejerne skal lade stedets matrikelnummer med oliefarve male uden på bygningen på sådan et sted, hvor det kendelig kan være at se." - Christian d. 7 (Johann Friedrich Struensee - livslæge)

Der boede i 1771 ca. 80.000 mennesker i København. (50% af Danmarks bybefolkning)

Struensee blev senere henrettet af kongen, og alle de love som Struensee havde været med til at lave blev annulleret. Om de var gode eller dårlige, betød ikke noget for kongen.

I 1859 var København blevet en meget forvirrende by at gå rundt i. Byen havde nu 130.000 indbyggere. I 1853 dør over 5000 mennesker i København i en koleraepidemi, fordi folk bor meget tæt og der er beskidt. Man skulle bo inde for fæstningen eller voldene på meget lidt plads.

Den 29 årige stadskonduktør Thorvald Krak får opgaven at nummerere København med udgangspunkt i Kongens Nytorv. Denne gang var det ikke kongen der bestemte, men borgerrepræsentationen i København. Vi havde i mellemtiden nemlig fået Grundloven og begyndende demokrati.

Opgavemappen.nu ©
Lyd, tekst & illustration

Kig på billedet på modsatte side og find frem til det rigtige husnummer..

Talrækkefølgen 0 - 10

Før 1859		Efter 1859
Jeg er møller og Jeg bor i møllen.	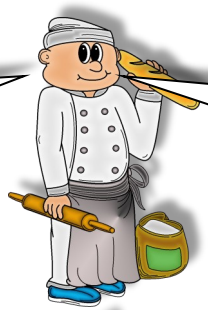	Jeg er møller. Jeg bor i nummer...
Jeg er konge og Jeg bor på slottet.	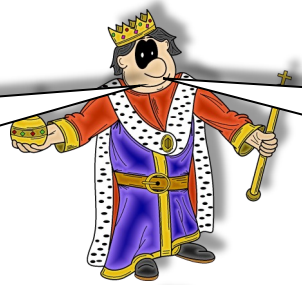	Jeg er konge. Jeg bor i nummer...
Jeg er borger. Jeg bor i byen i det gule hus.	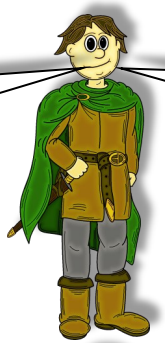	Jeg er borger. Jeg bor i nummer...
Jeg er ridder. Jeg bor i den lille fæstning.	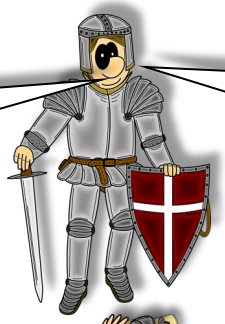	Jeg er ridder. Jeg bor i nummer...
Jeg er præst. Jeg bor i kirken.	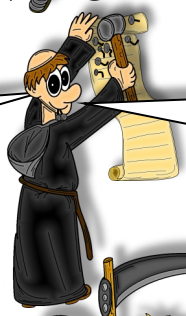	Jeg er præst. Jeg bor i nummer...
Jeg er bonde. Jeg bor på bondegården.	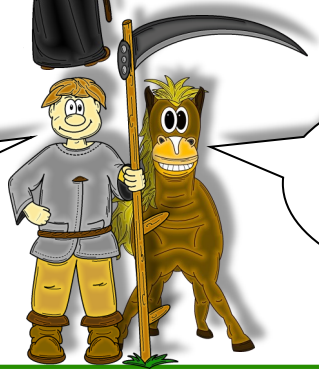	Jeg er bonde. Jeg bor i nummer...

Opgavemappen.nu ©
Lyd, tekst & illustration